A

304

അർദ്ധവാർഷിക മൂല്യനിർണ്ണയം 2017-18

പരിസരപഠനം

ക്ലാസ് - 3

സമയം: 2 മണിക്കൂർ

കുട്ടിയുടെ പേര് .....

വിദ്യാലയത്തിന്റെ പേര് .....

ഡിവിഷൻ .....

രക്ഷിതാവിന്റെ ഒപ്പ് .....

അധ്യാപകന്റെ ഒപ്പ് .....

ക്രമ നമ്പർ	പ്രവർത്തനങ്ങൾ	ലഭിച്ച ഗ്രേഡ്
1	പച്ചക്കറിത്തോട്ടം	
2	ഉച്ചഭക്ഷണം	
3	തൊഴിൽകൂട്ടങ്ങൾ	
	ശലഭങ്ങൾ	
5	മണ്ണും മനുഷ്യനും	
6	മലിനമാകുന്ന മണ്ണ്	
	ഓവറോൾ ഗ്രേഡ്	

നിർദ്ദേശങ്ങൾ

1. മൂല്യനിർണയ പ്രവരത്തനങ്ങശ ആരംഭിക്കുന്നതിന് മുമ്പ് പതിനഞ്ചു മിനിട്ട് ചോദ്യങ്ങൾ നന്നായി വായിച്ചു മനസിലാക്കാനുള്ളതാണ്.
2. തന്നിരിക്കുന്ന ആറു മൂല്യനിർണ്ണയ പ്രവർത്തനങ്ങളിൽ നന്നായി ഉത്തരമറിയാവുന്ന ഏതെങ്കിലും അഞ്ച് എണ്ണത്തിന് ഉത്തരമെഴുതിയാൽ മതി.
3. ഉത്തരമെഴുതാൻ തെരഞ്ഞെടുക്കുന്ന ചോദ്യങ്ങളുടെ എല്ലാ ഉപചോദ്യങ്ങൾക്കും ഉത്തരമെഴുതാൻ ശ്രമിക്കേണ്ടതാണ്.

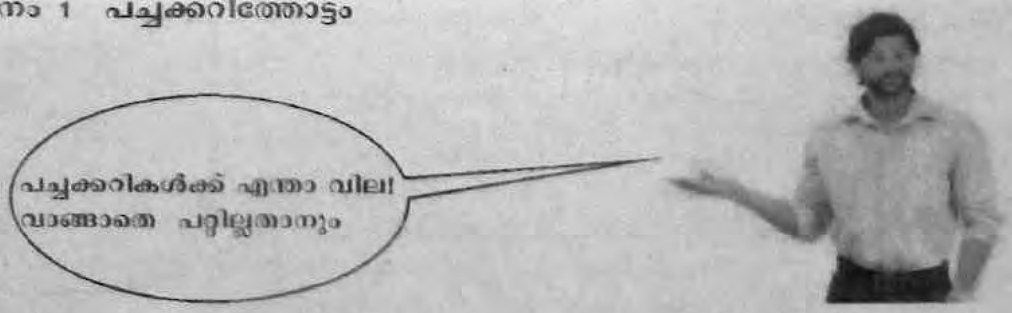

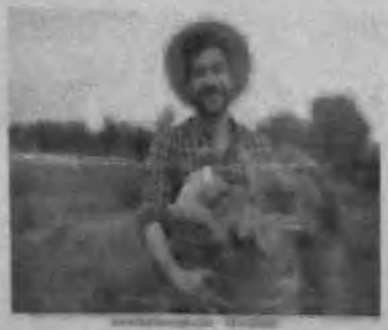

പ്രവർത്തനം 1 പച്ചക്കറിത്തോട്ടം

(എ) സ്വന്തമായി പച്ചക്കറിത്തോട്ടമുള്ളതുകൊണ്ട് രാമുവിനുള്ള പ്രയോജനങ്ങൾ എന്തെല്ലാം?

1.....

2.....

3.....

4.....

(ബി) ഏറ്റവും വലിയ പഴം ഏത്?

പ്രവർത്തനം 2 ഉച്ചഭക്ഷണം

രണ്ട് വിദ്യാലയങ്ങളിലെ ഉച്ചഭക്ഷണത്തിൽ ഉൾപ്പെടുത്തിയിട്ടുള്ള വിഭവങ്ങളാണ് താഴെ തന്നിട്ടുള്ളത്.

കരുവണ്ണൂർ എൽ.പി സ്കൂൾ	
തിങ്കൾ	ചോറ്, ചെറുപയർകറി
ചൊവ്വ	കഞ്ഞി, ചെറുപയർകറി
ബുധൻ	ചോറ്, കടലക്കറി
വ്യാഴം	കഞ്ഞി, ചെറുപയർകറി
വെള്ളി	ചോറ്, ചെറുപയർകറി

ഹരിപുരം എൽ.പി സ്കൂൾ	
തിങ്കൾ	ചോറ്, സാമ്പാർ, ചീരത്തോരൻ
ചൊവ്വ	കഞ്ഞി, പരിപ്പ് കറി, മുരിങ്ങയിലത്തോരൻ
ബുധൻ	ചോറ്, മോര്കറി, കാബേജ് തോരൻ
വ്യാഴം	ചോറ്, മീൻകറി, ചെറുപയർ
വെള്ളി	ചോറ്, മുട്ടക്കറി, പച്ചടി

എ) ഏത് വിദ്യാലയത്തിലെ ഭക്ഷണരീതിയാണ് മികച്ചത് ?

ബി) എന്തുകൊണ്ടാണ് ഈ വിദ്യാലയത്തിലെ ഭക്ഷണരീതി മികച്ചതെന്ന് നിങ്ങൾ കരുതുന്നത് ?

സി) ചെറുകുന്ന് എൽ.പി.സ്കൂളിലെ കുട്ടികളുടെ ആരോഗ്യ സംരക്ഷണത്തിനായി ഉച്ചഭക്ഷണം മെച്ചപ്പെടുത്താൻ തീരുമാനിച്ചു. ആ വിദ്യാലയത്തിലെ ഉച്ചഭക്ഷണ പട്ടിക നോക്കൂ.. പട്ടിക പൂർത്തിയാക്കാമോ.?

സ്കൂളിന്റെ പേര് : ചെറുകുന്ന് എൽ.പി.സ്കൂൾ

തിങ്കൾ	..... സാമ്പാർ, മുരിങ്ങയിലത്തോരൻ
ചൊവ്വ	ചോറ്, ... ചീര
ബുധൻ	ചോറ്, മുട്ടക്കറി, ...
വ്യാഴം	ചോറ്, ..., അവിയൽ
വെള്ളി	....., ചെറുപയർകറി, ...

പ്രവർത്തനം 3 തൊഴിൽകൂട്ടങ്ങൾ

ചിങ്ങപുരം എൽ.പി സ്കൂളിലെ വിദ്യാർത്ഥിയായ രാജുവിന്റെ കുടുംബത്തിന് സ്വന്തമായി വീടു നിർമ്മിച്ചു നൽകുന്ന പദ്ധതിയാണ് 'സ്നേഹവീട് കൂട്ടായ്മ'. കുട്ടികളുടെയും രക്ഷിതാക്കളുടെയും നാട്ടുകാരുടെയും കൂട്ടായ പരിശ്രമത്തിലൂടെയാണ് വീട് നിർമാണം നടക്കുന്നത്. വീട് പൂർത്തിയാക്കാൻ ഏതൊക്കെ തൊഴിലാളികളുടെ സേവനം വേണ്ടിവരും.. പട്ടിക പൂർത്തിയാക്കൂ.

എ)

	തൊഴിലാളികൾ	തൊഴിലാളികൾ ചെയ്യുന്ന ജോലി
1.	കൽപണിക്കാർ	തറ ഒരുക്കൽ, ചുമർ നിർമാണം
2.	.....	വാതിൽ, ജനൽ നിർമ്മാണം
3.	ഇലക്ട്രീഷ്യൻ	.....
4.	.....	പെയിന്റ് ചെയ്ത് ഭംഗിയാക്കുന്നു
5.	.....	.....

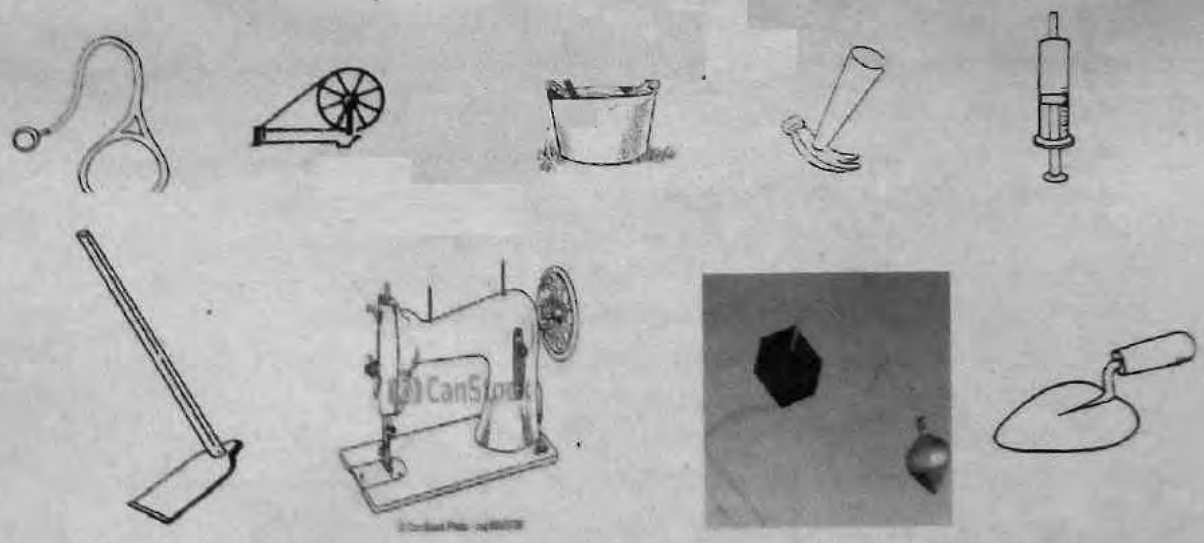

ബി) ചിത്രത്തിൽ കാണുന്ന ഉപകരണങ്ങളിൽ ഏതൊക്കെയാണ് വീടു നിർമാണത്തിന് ഉപയോഗിക്കുന്നത്? കണ്ടെത്തി എഴുതൂ..

1 _____ 2 _____ 3 _____

4 _____ 5 _____

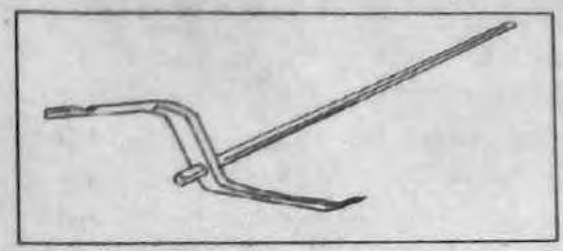

(സി)

ഏത് തൊഴിലുമായി ബന്ധപ്പെട്ട ഉപകരണമാണിത്?

പ്രവർത്തനം 4 ശലഭങ്ങൾ

പുള്ളിയുടുപ്പുമണിഞ്ഞിട്ട് .....
പൂമ്പാറ്റേ നീ എങ്ങോട്ടാ.....
പൂന്തോട്ടത്തിലെ
പൂക്കളൊരുക്കിയ
പൂന്തേനുണ്ണാൻ പോകുന്നു

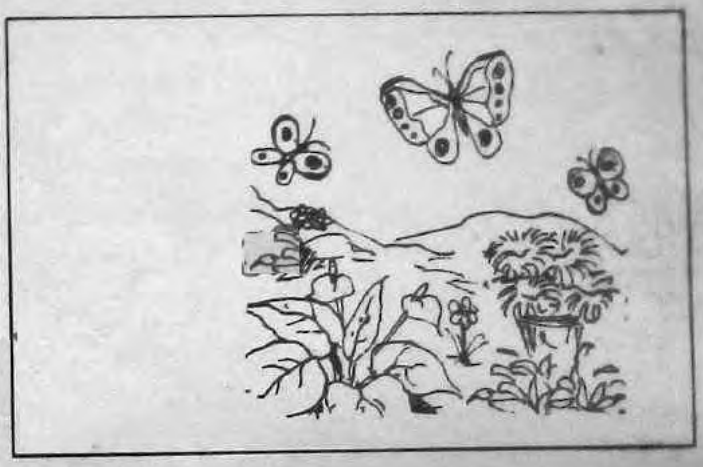

എ) ചിത്രത്തിന് അനുയോജ്യമായ നിറം നൽകു.

ബി) തന്റെ വിദ്യാലയത്തിലെ ജൈവവൈവിധ്യ ഉദ്യാനത്തിൽ നിന്നും ചിത്രശലഭത്തിന്റെ ജീവിതചക്രത്തിലെ വിവിധ ഘട്ടങ്ങൾ നിരീക്ഷിച്ച് അനുമോൾ വരച്ച ചിത്രങ്ങളാണ് ചുവടെ. ഓരോ ഘട്ടങ്ങളും ഏതാണെന്നെഴുതുക.

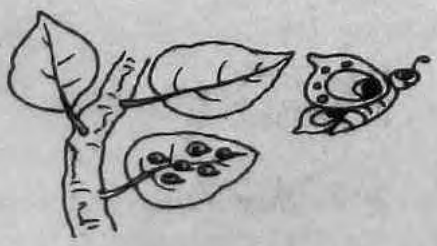

.....

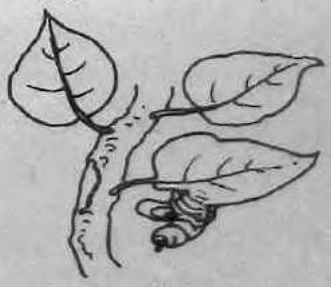

.....

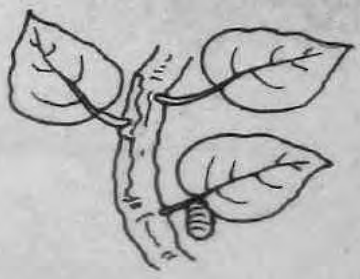

.....

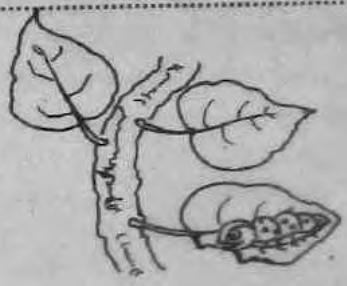

.....

സി). അനുമോൾ ക്രമം തെറ്റിച്ചാണ് വരച്ചു ചേർത്തിരിക്കുന്നത്. ചുവടെ ക്രമപ്പെടുത്തി എഴുതുക.

1.....

2.....

3.....

4.....

ഡി) നമ്മുടെ നാട്ടിൽ കാണുന്ന വലിയ പൂമ്പാറ്റയുടെ പേര്?

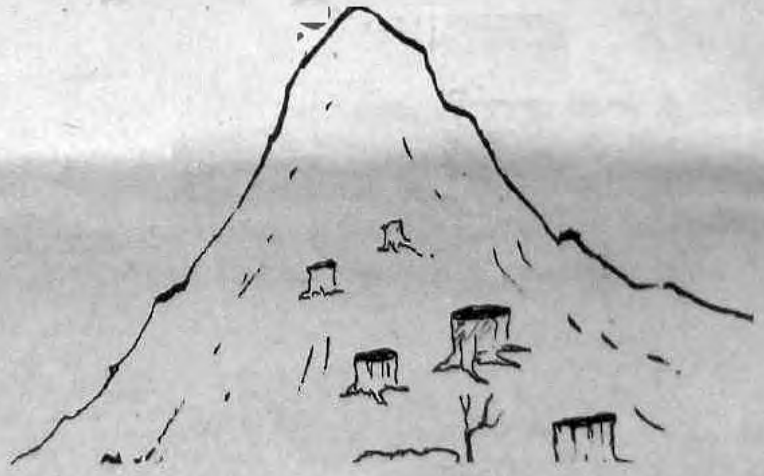

പ്രവർത്തനം 5 മണ്ണും മനുഷ്യനും

വളരെ മനോഹരമായിരുന്ന നീലിമലക്കുന്നിന്റെ ഇന്നത്തെ അവസ്ഥ നോക്കൂ. പൂവും പൂമ്പാറ്റയും പൂത്തുമ്പികളുമൊന്നുമില്ലാതെ വരണ്ടുണങ്ങികഴിഞ്ഞു. ഓരോ മഴയും പെയ്തു കഴിഞ്ഞാൽ മഴവെള്ളത്തോടൊപ്പം എത്രയധികം മണ്ണാണ് കുത്തിയൊലിച്ചു പോകുന്നത്.

എ) നീലിമലക്കുന്നിൽ നിന്നും മഴവെള്ളത്തോടൊപ്പം മണ്ണും കുത്തിയൊലിച്ചു പോകാനുള്ള കാരണങ്ങൾ എന്തെല്ലാമായിരിക്കാം?

1.....

2.....

ബി) ഇങ്ങനെ മണ്ണൊലിച്ചു നഷ്ടപ്പെടുന്നത് തടയാനും കുന്നിനെ സംരക്ഷിക്കാനും നീലിമലക്കുന്നിന്റെ പരിസരവാസികൾ എന്തൊക്കെ പ്രവർത്തനങ്ങളാണ് ചെയ്യേണ്ടത്?

1. .....

2. .....

3. .....

പ്രവർത്തനം 6 മലിനമാകുന്ന മണ്ണ്

ചിത്രം-1

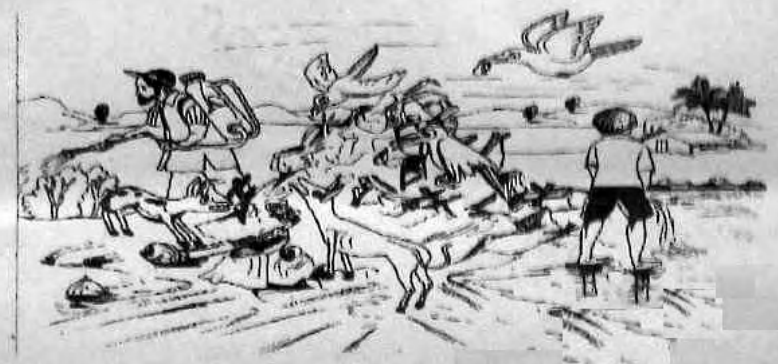

ചിത്രം-2

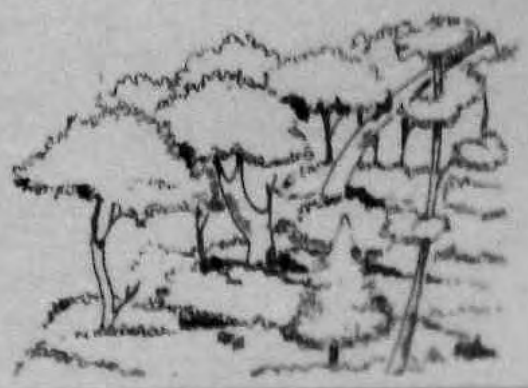

എ) മണ്ണ് മലിനമാകാനുള്ള സാഹചര്യം സൂചിപ്പിക്കുന്നത് ഏത് ചിത്രമാണ്.

ബി) മണ്ണ് മലിനമാകാനുള്ള സാഹചര്യങ്ങൾ എന്തൊക്കെയാണ്?

1. .....

2. .....

3. .....

4. .....

സി) മണ്ണൊലിപ്പ് തടയുന്നതിന് ജനങ്ങളെ ബോധവാന്മാരാക്കാൻ മണ്ണ് സംരക്ഷണ സന്ദേശങ്ങൾ ഉൾക്കൊള്ളുന്ന പോസ്റ്റർ നിർമിച്ചാലോ. മുദ്രാവാക്യങ്ങളും ഉൾപ്പെടുത്തണേ!